CM1-ACP7- fiche d'aide pour résoudre les problèmes de monstres

1.

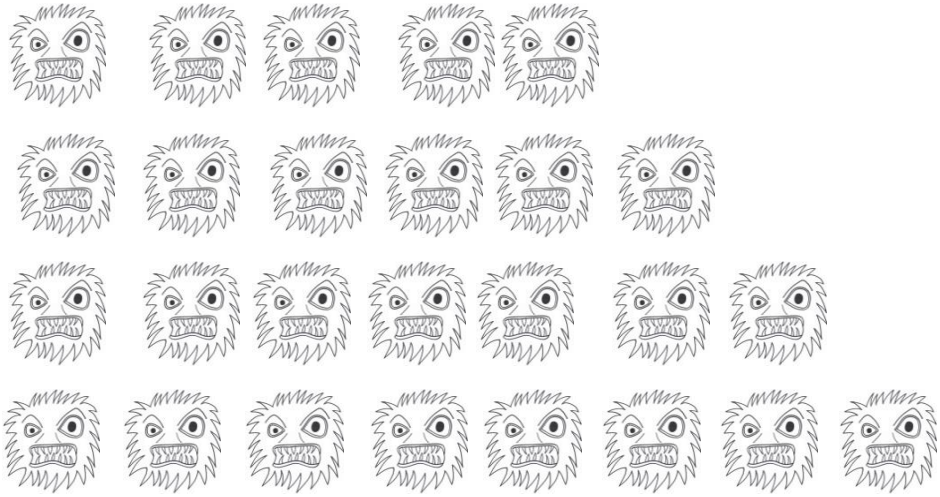

Tu peux t'aider avec un dessin

2.

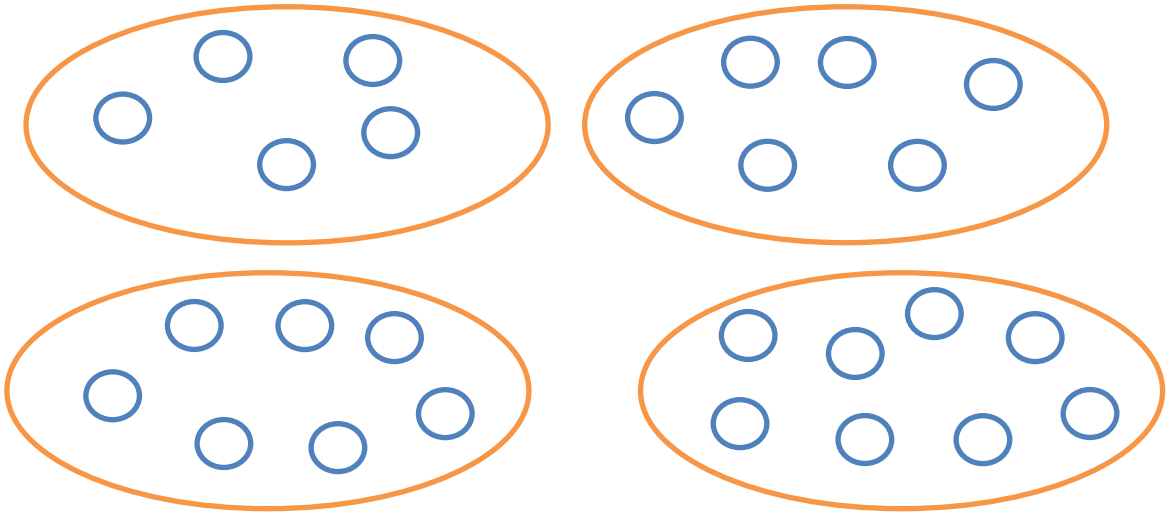

Tu peux t'aider avec un diagramme

3.

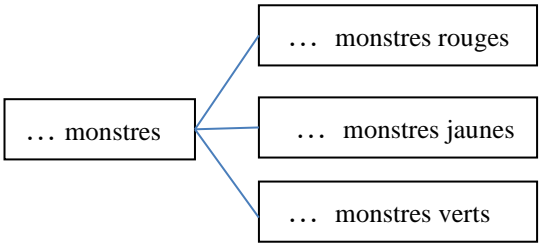

Tu peux t'aider avec un schéma

4. **tu peux t'aider avec un tableau**

Nombre de monstres verts	Nombre de monstres rouges	Nombre de monstres jaunes	Nombre total de monstres